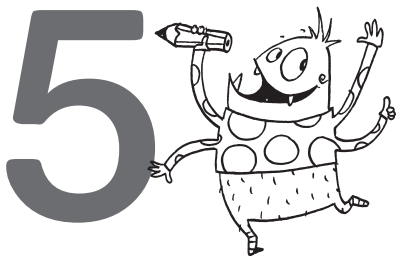

Welcher Würfel hat 5 Punkte? Male ihn orange an.

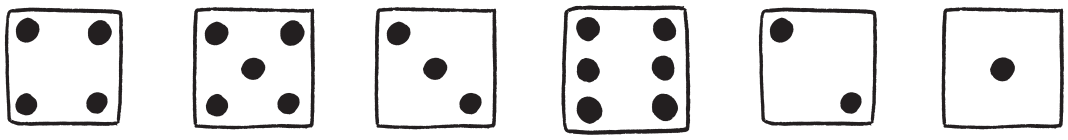

Das Zahlenmonster möchte in jedem Würfel 5 Punkte.

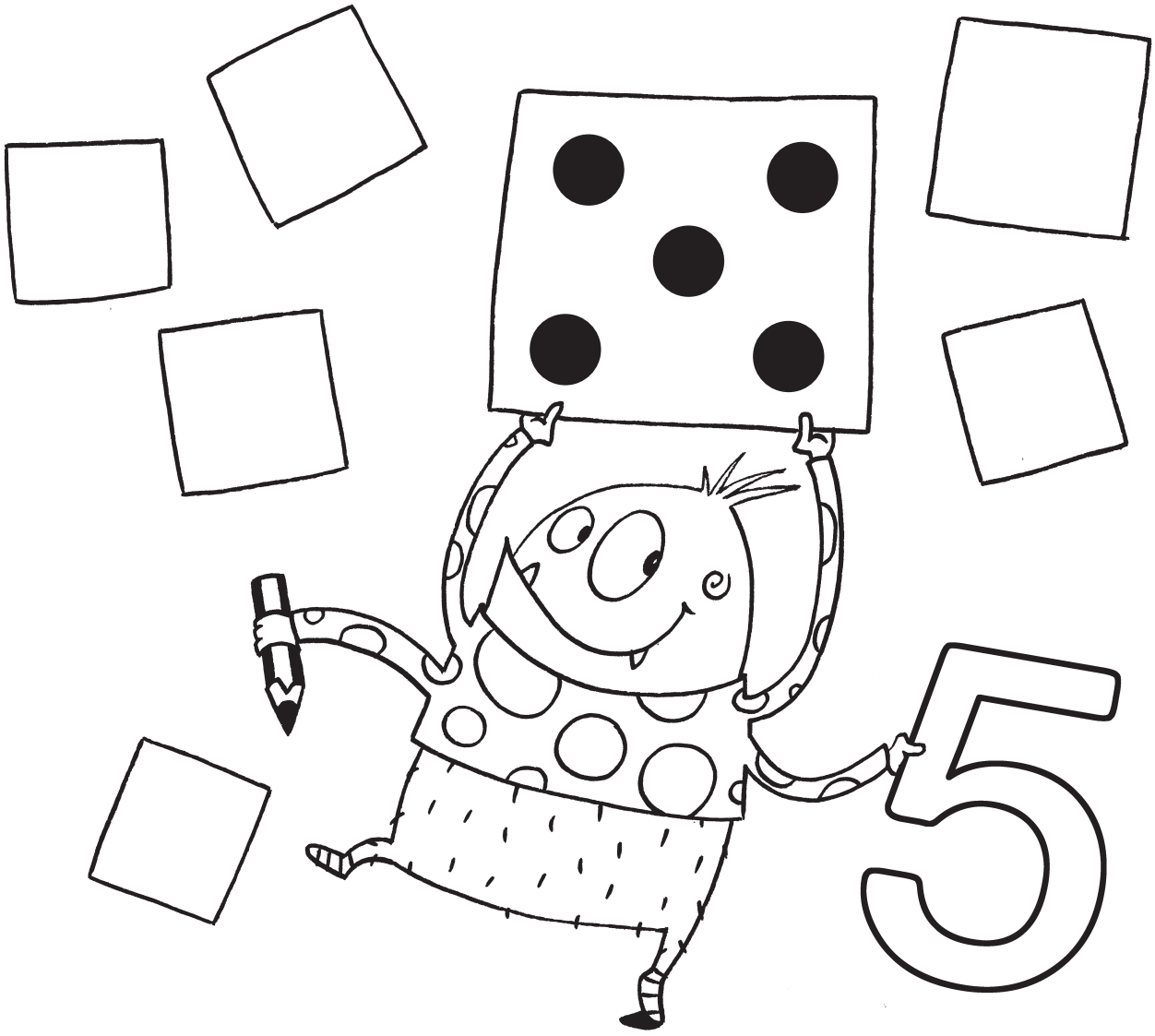

© Persen Verlag – AAP Lehrerfachverlage GmbH, Buxtehude

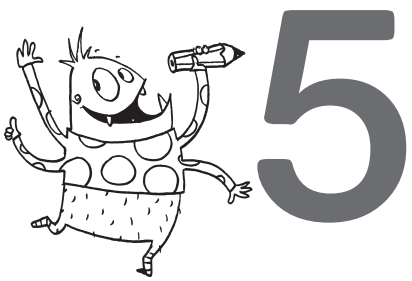

5

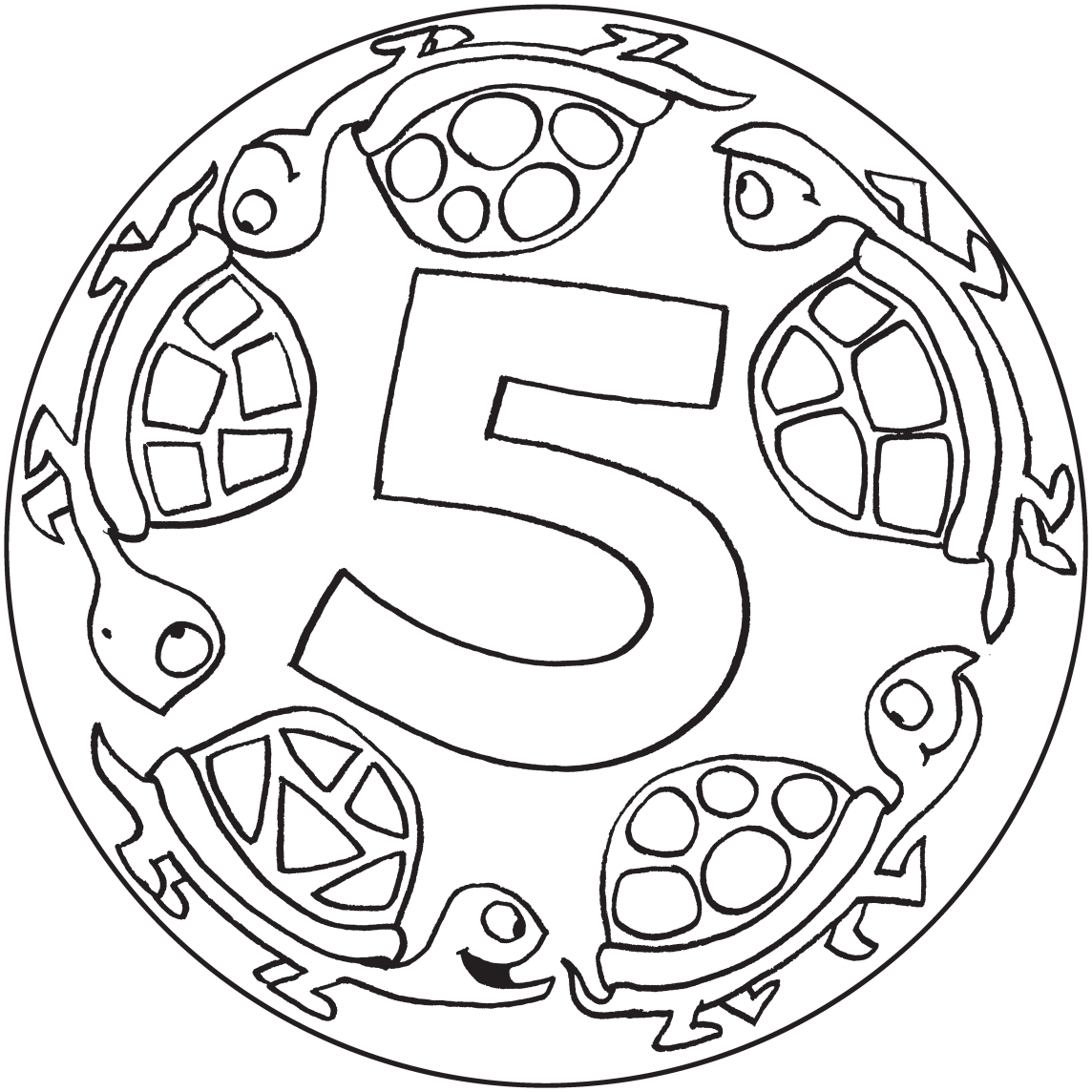

Male das Zahlenmandala an.

Mache hier genauso viele Fingerabdrücke, wie dir die Zahl zeigt.

Monika Konkow: Das Zahlenbuch
© Persen Verlag – AAP Lehrerfachverlage GmbH, Buxtehude

Kreise immer 5 ein.

5	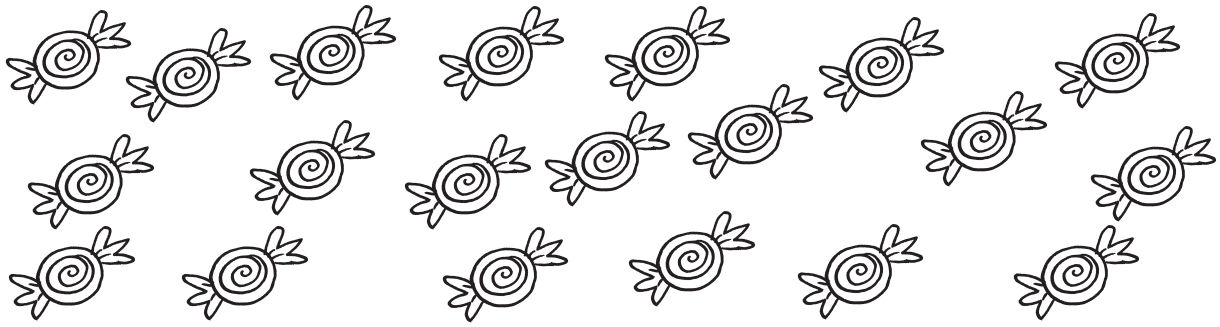

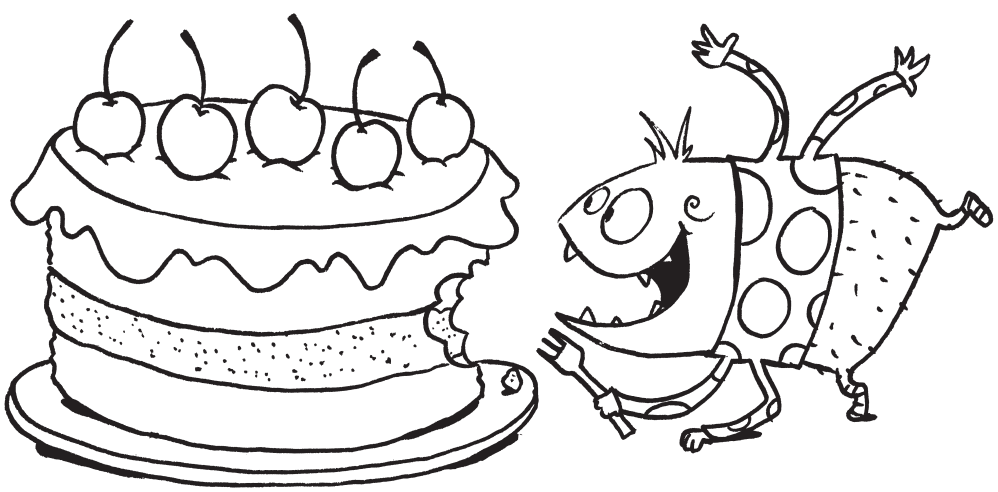

Wie viele Kirschen sind auf der Torte?
Schreibe die richtige Zahl in das Kästchen und male das Bild an.

Schreibe in jedes Kästchen eine 5.

5	5	5			

© Persen Verlag – AAP Lehrerfachverlage GmbH, Buxtehude